МБОУ СОШ №18

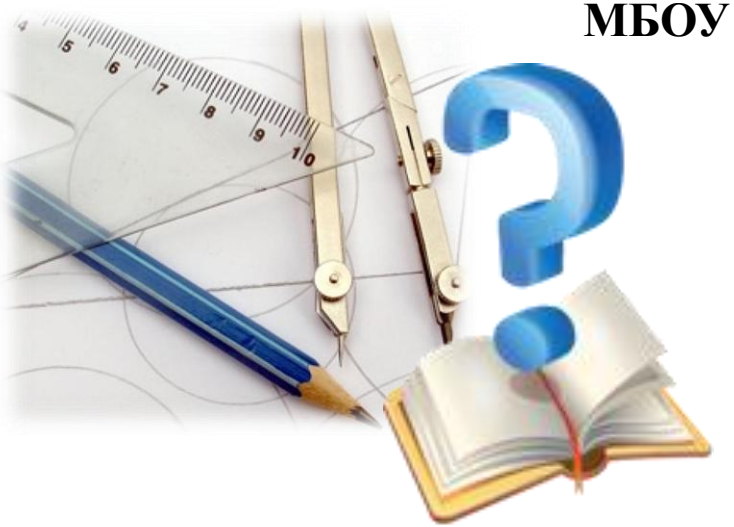

Теорема Пифагора

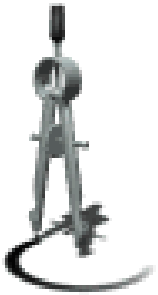

Учитель математики:

Гаджиева Сивда Бесировна

Пифагор

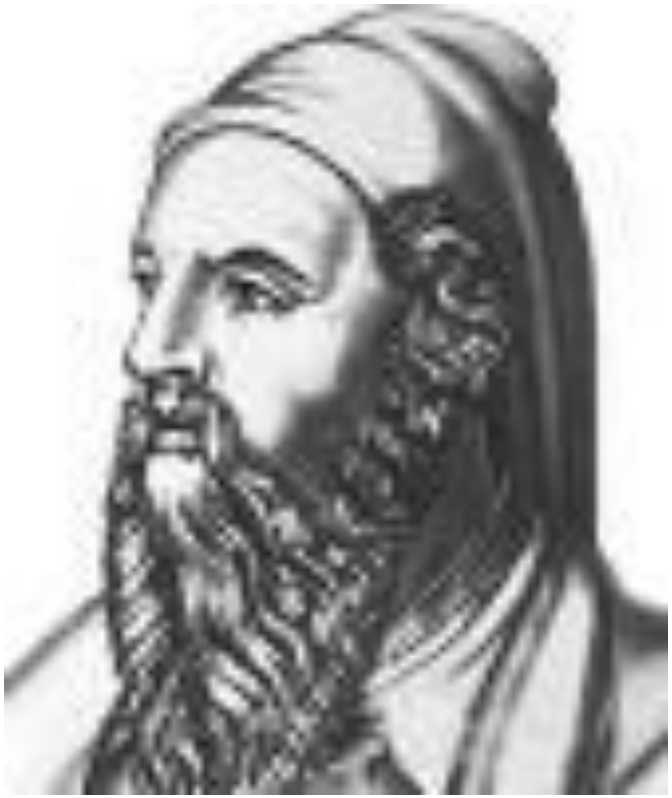

Пифагор родился в 580 г . до н.э. в Древней Греции на острове Самос, который находится в Эгейском море у берегов Малой Азии, поэтому его называют Пифагором Самосским.

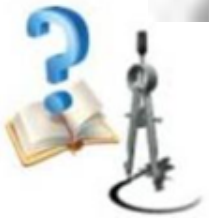

Знания, полученные им в храмах Греции не давали ответов на все волнующие его вопросы, и он отправился в поисках мудрости в Египет.

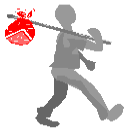

В средние века знание теоремы Пифагора говорило о хорошем уровне математических знаний, а характерный чертеж к ней, который школьниками превращается, например, в облеченного в мантию профессора, становился символом математики.

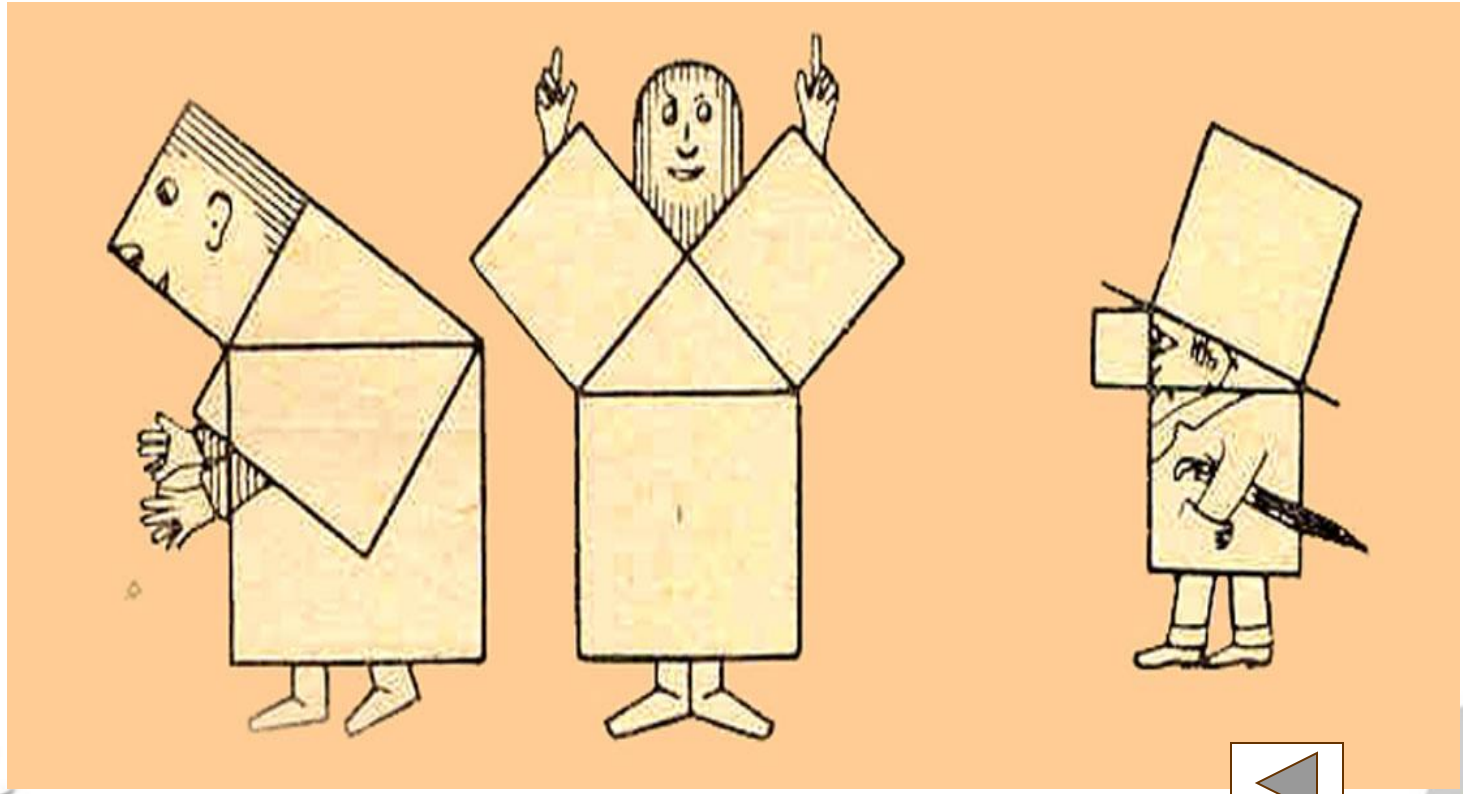

Выполним дополнительные построения

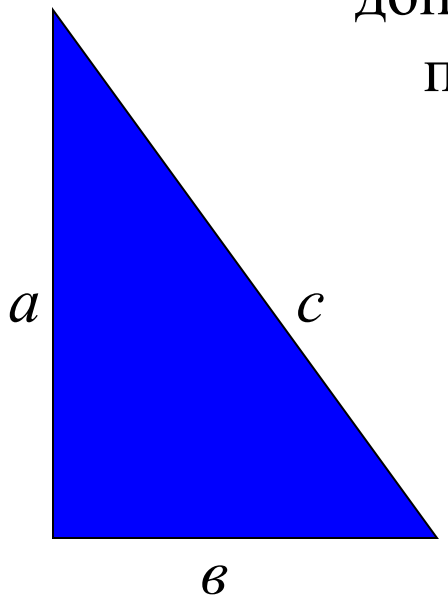

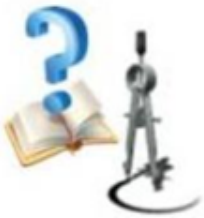

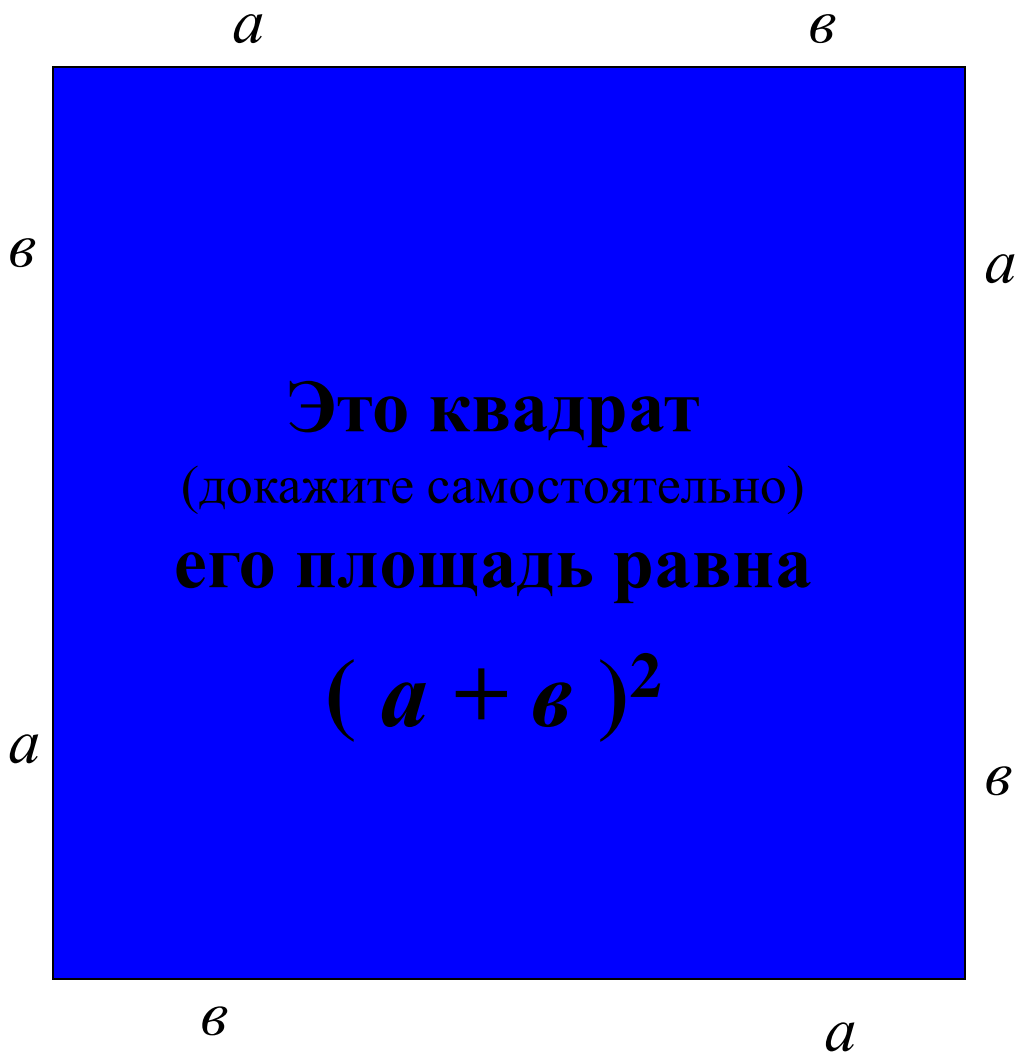
а
в
в
а
Это квадрат
(докажите самостоятельно)
его площадь равна
(а + в)2
а
в
в
а

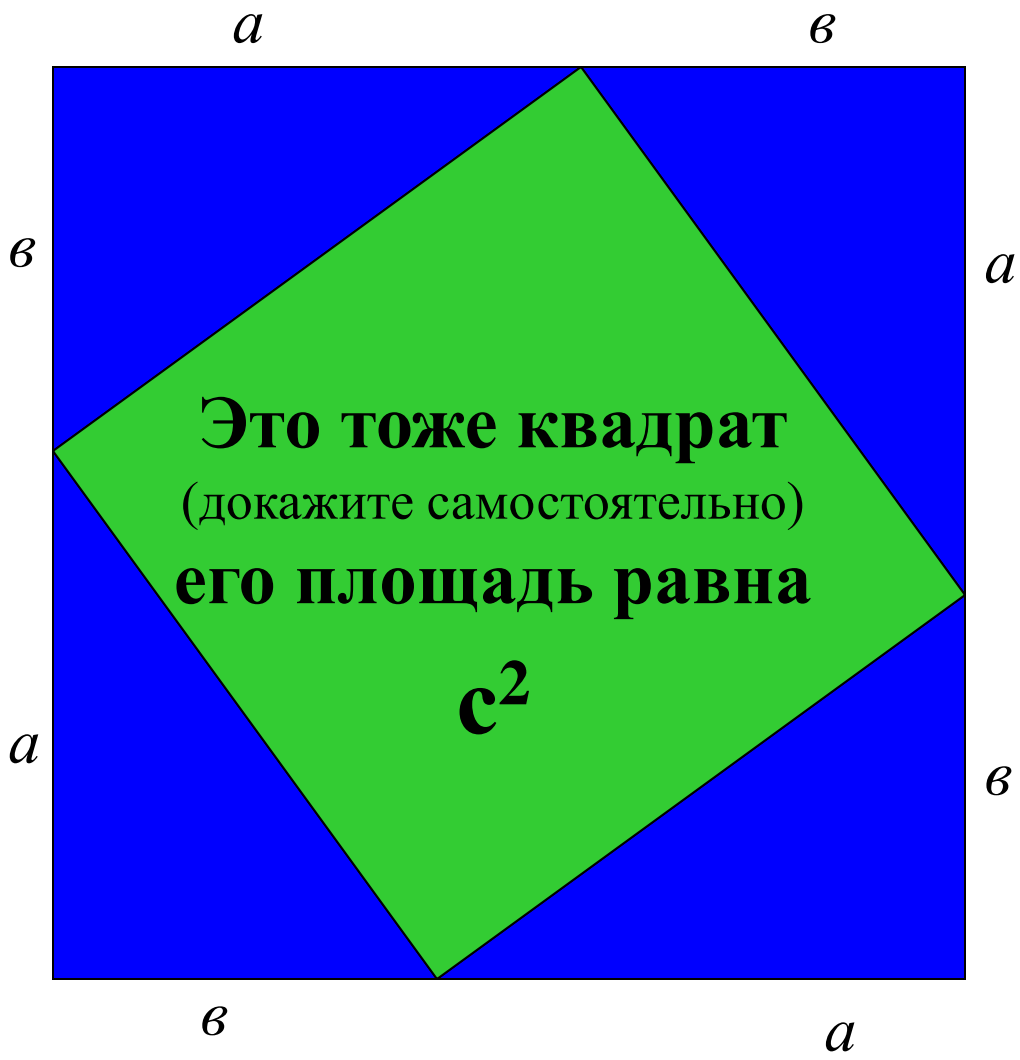
а
в
в
а
Это тоже квадрат
(докажите самостоятельно)
его площадь равна
c^2
а
в
в
а

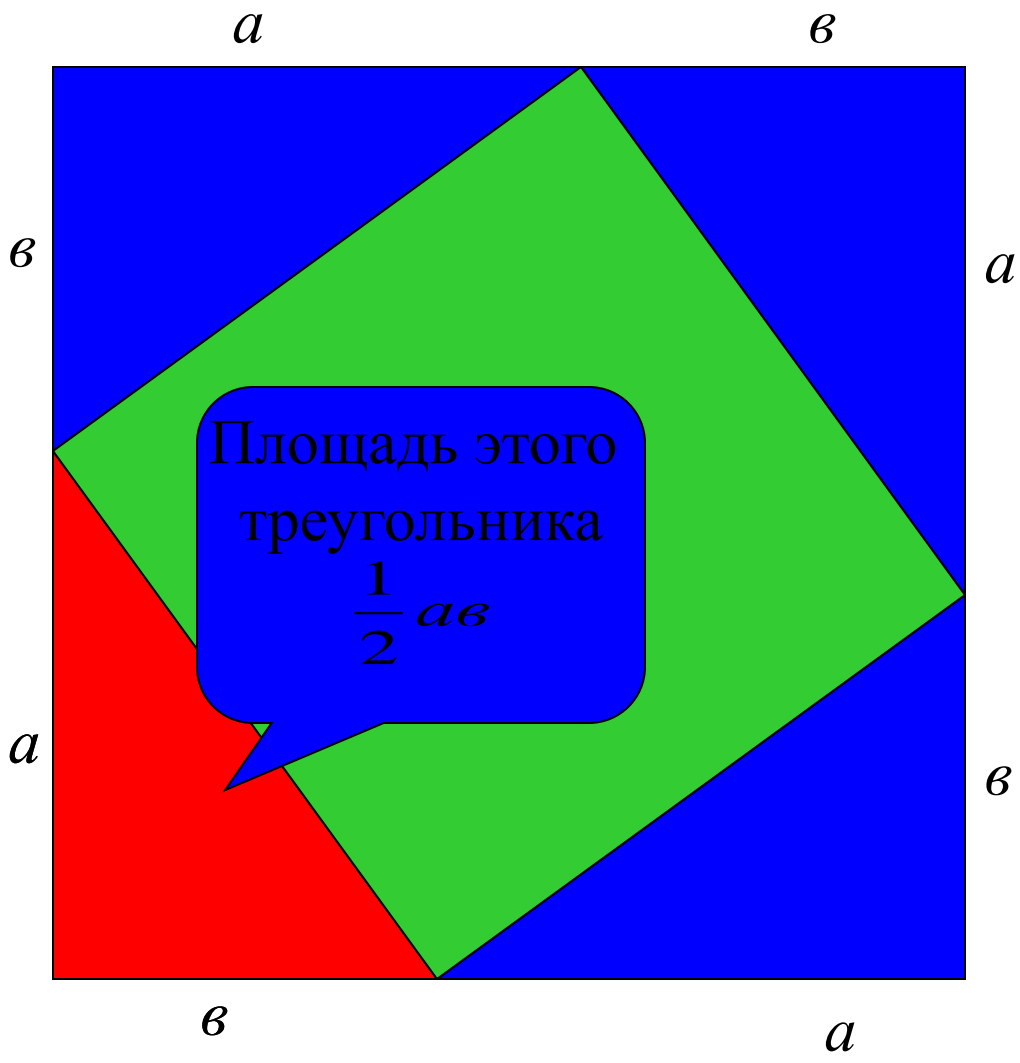
а
в
в
а
Площадь этого треугольника
$\frac{1}{2}ав$

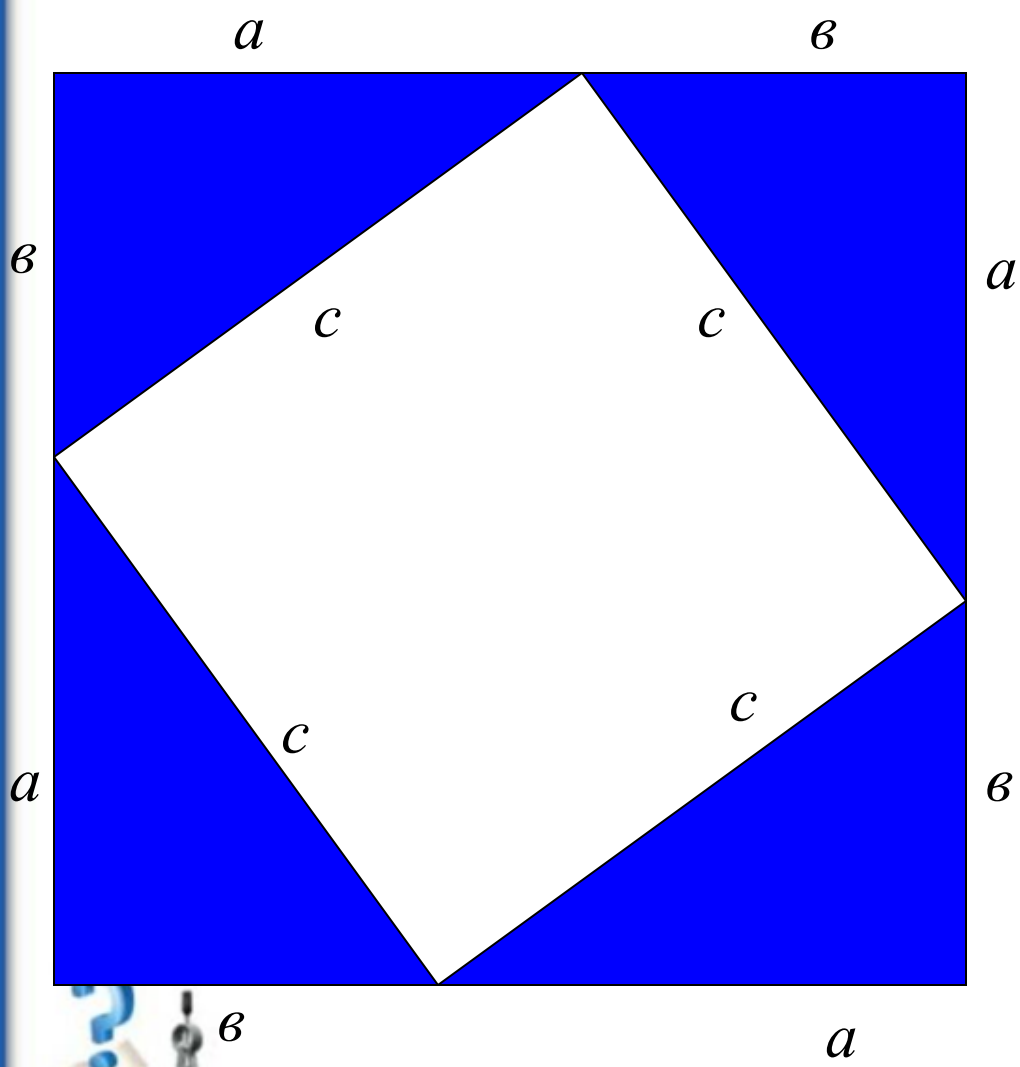

а
в
в
а

Площадь большого квадрата равна сумме площадей маленького квадрата и площадей четырех треугольников.

$$(a+в)^2 = c^2 + 4 \cdot \frac{1}{2} aв$$

отсюда

$$a^2 + 2aв + в^2 = c^2 + 2aв$$

$$\boxed{a^2 + в^2 = c^2}$$

Теорема Пифагора

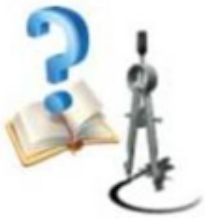

В прямоугольном треугольнике квадрат гипотенузы равен сумме квадратов катетов.

$$c^2 = a^2 + b^2$$

Историческая задача

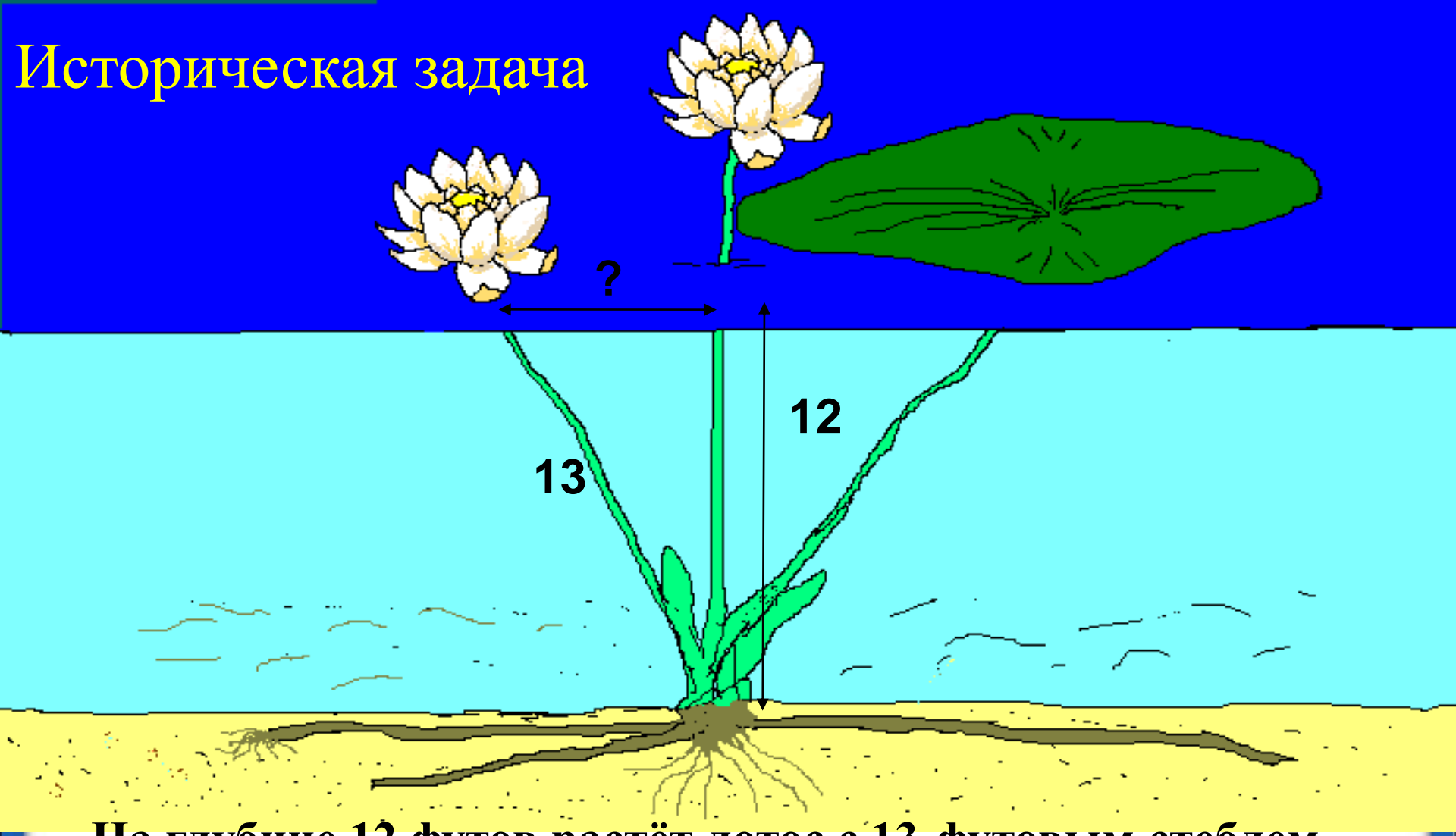

На глубине 12 футов растёт лотос с 13-футовым стеблем. Определите, на какое расстояние цветок может отклониться от вертикали, проходящей через точку крепления стебля ко дну.

Наглядно – поисковые задачи

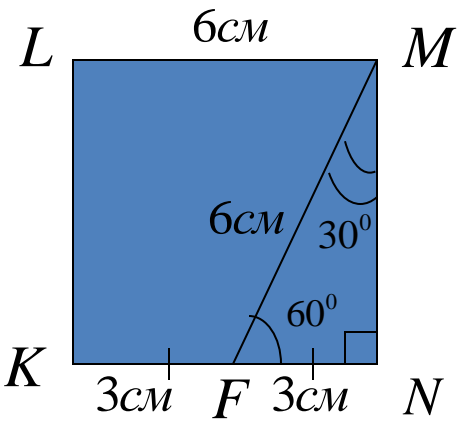

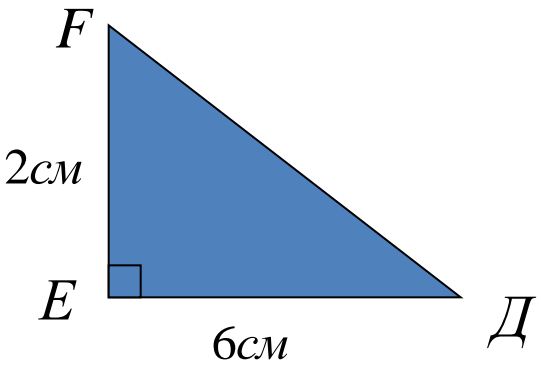

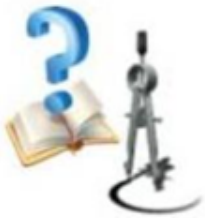

$KLMN$ – квадрат. Найти S_{KLMN}

Найти $S_{\Delta FED}$

$$S_{KLMN} = 6^2 = 36(см^2)$$

$$S_{\Delta EFD} = \frac{1}{2} * 2 * 6 = 6(см^2)$$

Обратная теорема теореме Пифагора

Если квадрат одной стороны треугольника равен сумме квадратов двух других сторон, то треугольник прямоугольный.

$$AB^2 = AC^2 + BC^2$$

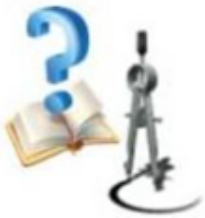

Найдите АВ,если АС = 8, СВ = 6.

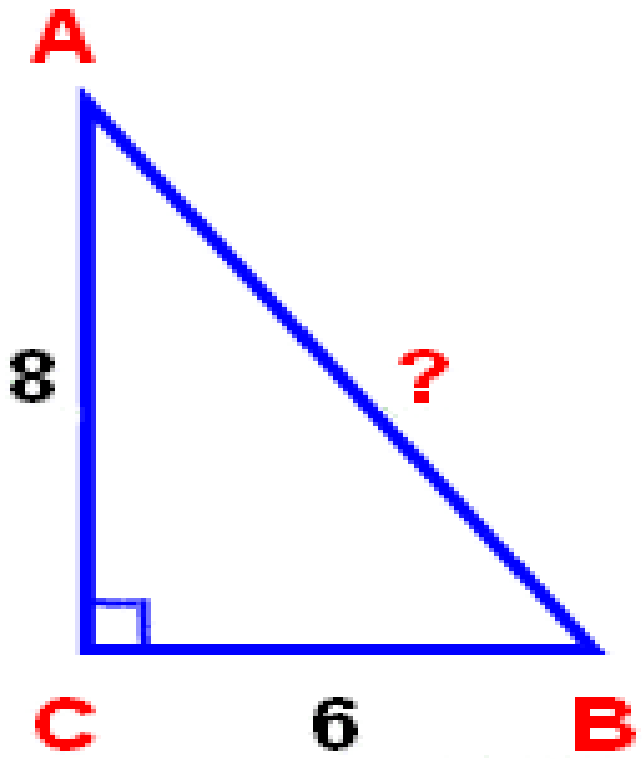

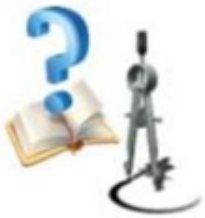

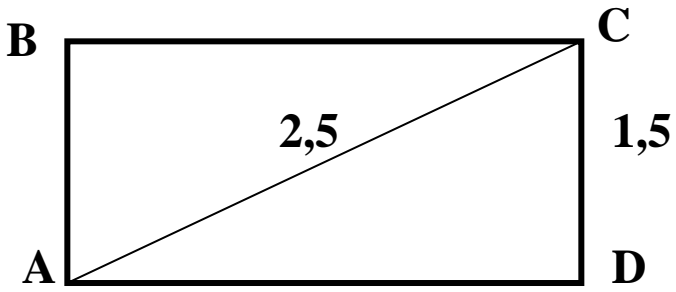

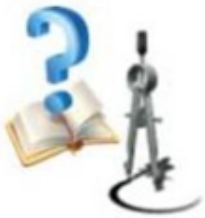

В прямоугольнике ABCD найдите BC, если CD = 1,5 и AC = 2,5

Дано:

ABCD – прямоуг.

СД = 1,5

АС = 2,5

Найти:

ВС - ?

Решение:

$c^2 = a^2 + b^2$

$a^2 = c^2 - b^2$

$a^2 = 6,25 – 2,25$

$a^2 = 4$

$a = 2$

Ответ: 2

А теперь посмотрим, где теорема применяется

- 1. Найдите гипотенузу c прямоугольного треугольника с катетами a и b , если:

  а) a=6, b=8;

  б) a=5, b=6.

- 2.

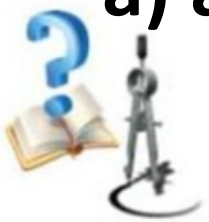

В прямоугольном треугольнике a и b катеты, c – гипотенуза. Найдите b, если:

  а) a=12, c=13; б) a=7, c=9.

Найдите сторону прямоугольника

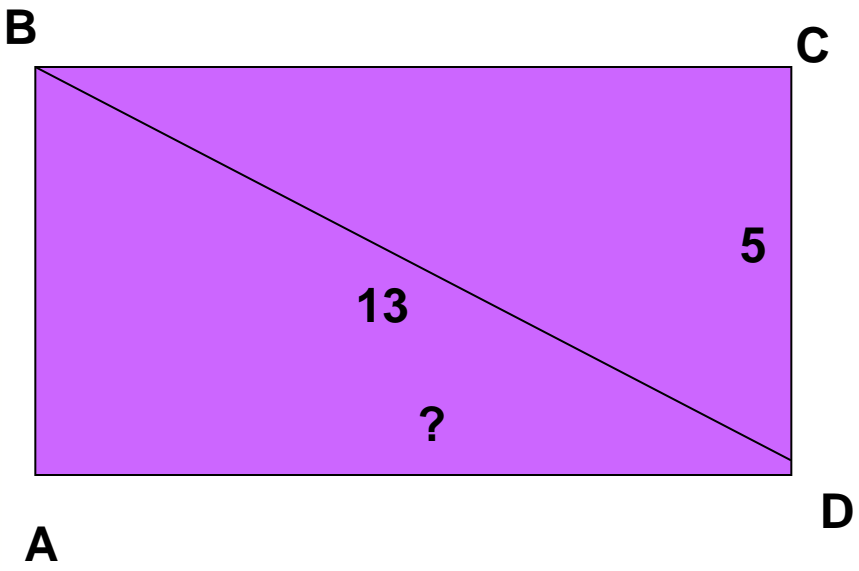

Найдите сторону ромба

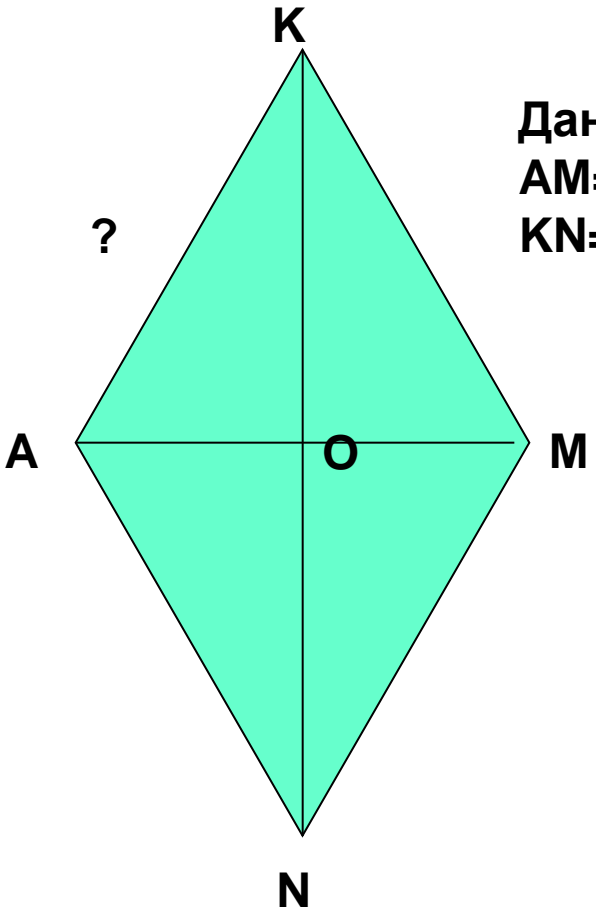

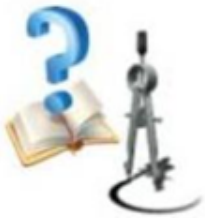

Дано:
AM=10см
KN=24см

Задачи посложнее

Задача 1

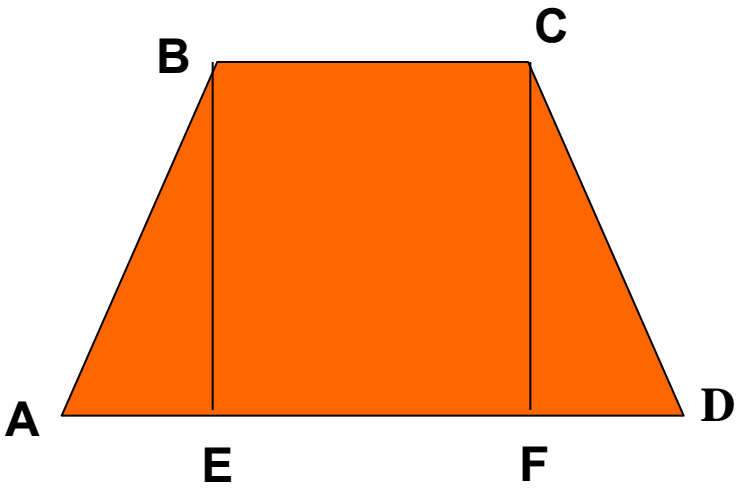

Дано: ABCD – трапеция,
∟ABE = 30°,
AB = 4 см.

Найти: CF

Решение:

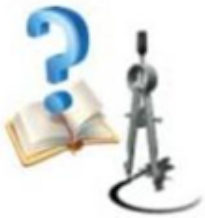

ΔABE – прямоугольный, AE = ½ AB, AE = 2 см.
По теореме Пифагора $BE^2 = AB^2 – AE^2$
Следовательно BE2 = 16 – 4 = 12(см2), тогда BE = √ 12 = 2√ 3 (см)

Задача 2

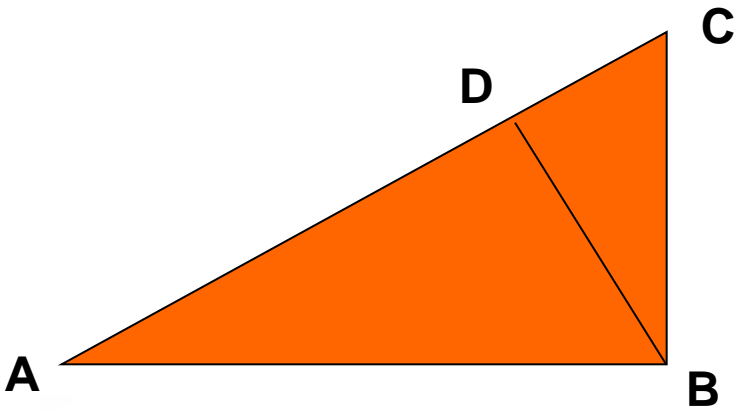

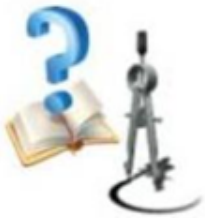

В прямоугольном треугольнике ABC, угол B прямой, угол C равен 60°, BD – высота, отрезок CD равен 4 см. Найдите отрезки DC; AC; AB.

Дано: $\triangle$ ABC, <C = 60°,
$\llcorner$ B = 90°,
BD – высота,
CD =4 см.

Найти: DC; AC; AB.

Решение задач по чертежам

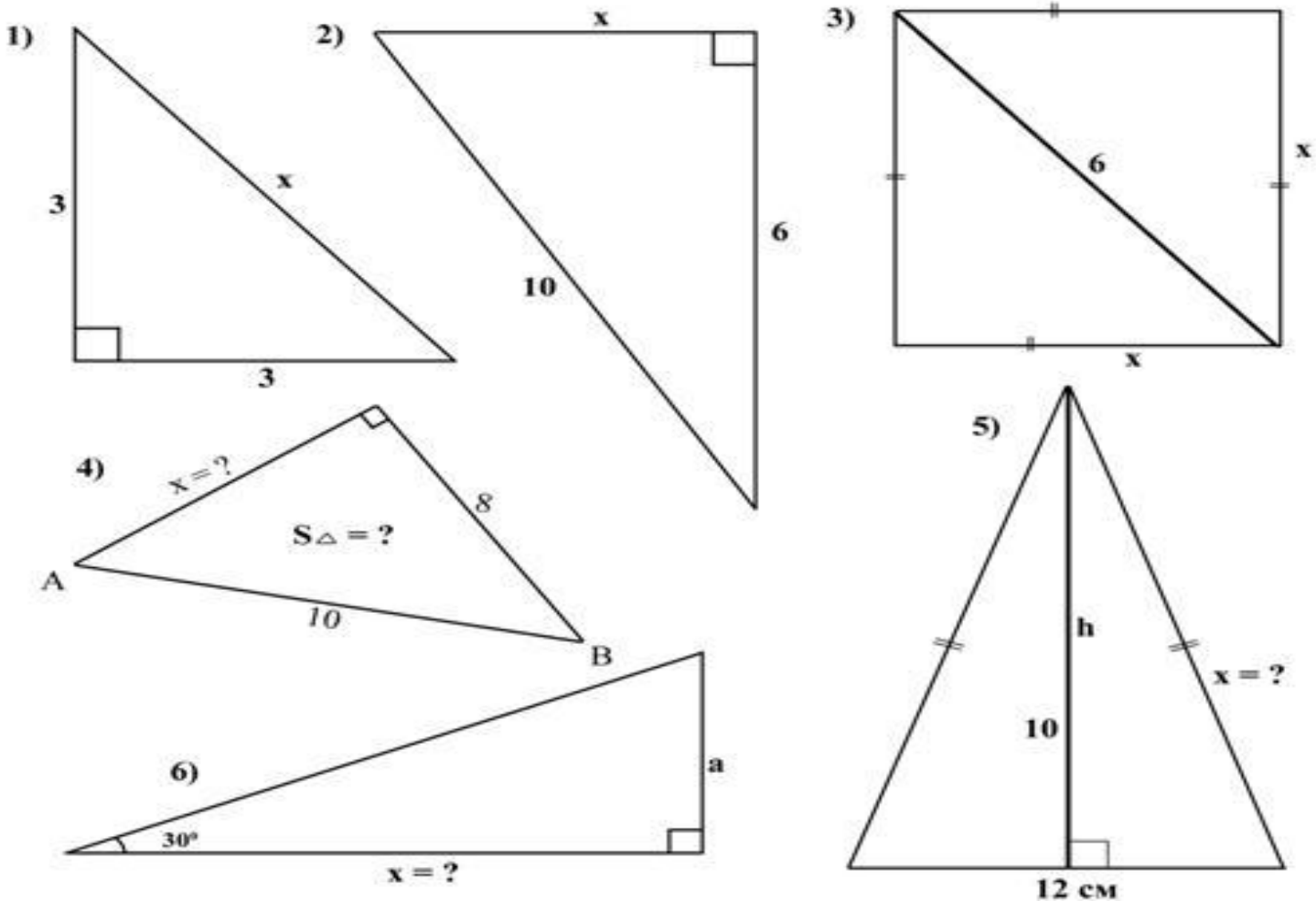

Спасибо за урок!!!

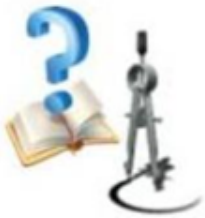